اداره آموزش و پرورش ناحیه ۳ قم		مرکز نمونه دولتی شهید فهمیده		نمره	مهر آموزشگاه
سوالات ارزشیابی نوبت: دوم	درس: فیزیک (۲)	پایه: یازدهم	رشته: ریاضی و علوم تجربی		
شامل ۱۸ سوال در ۴ صفحه	تاریخ امتحان: ۱۴۰۰ / ۰۳ / ۱		مدت امتحان: ۸۰ دقیقه		
نام	نام‌خانوادگی	کلاس	شماره صندلی	نام دبیر	

ردیف	توجه: ۱۰ دقیقه قبل از پایان وقت آزمون، پاسخنامه خود را در سایت کوییز ۲۴ ، ارسال نمایید	بارم
۱	عبارت مناسب را از داخل پرانتز انتخاب نمایید: الف) اگر فاصله‌ی بین دو ذره‌ی باردار را دو برابر کنیم، در این حالت نیرویی که به یکدیگر وارد می‌کنند، ($\frac{1}{4}$-۴) برابر می‌شود. ب) توزیع بارالکتریکی در تمام نقاط جسم (نوک تیز - کروی) یکسان است. ج) اگر الکترون در جهت میدان الکتریکی حرکت کند، پتانسیل الکتریکی آن (افزایش – کاهش) می‌یابد. د) بین نقاط مختلف یک رسانا اختلاف پتانسیل الکتریکی صفر (است - نیست).	۱
۲	در شکل مقابل،بزرگی برآیند نیروهای الکتریکی وارد بر بار q_A را حساب کنید و جهت نیروی برآیند را بر حسب بردارهای یکه-ی $\vec{i}$ و $\vec{j}$ بنویسید؟ ($q_A = 2\mu C$ و $q_B = 8\mu C$ و $q_C = 6\mu C$) 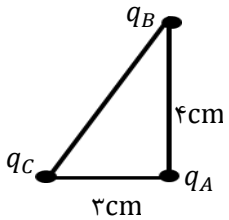 	۱/۵
۳	در شکل روبه‌رو ذه‌ای به جرم m و بار q بین دو صفحه رسانای موازی ساکن است. اگر فاصله بین دو صفحه را ۲۰ درصد کاهش دهیم، ذره با چه شتابی و به چه سمتی حرکت خواهد کرد؟ 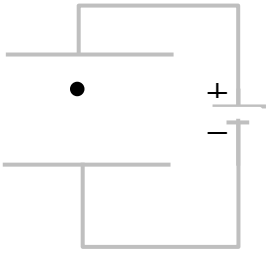 	۱/۵
۴	دو سر خازنی را که دی‌الکتریک آن هوا است به دو سر باتری وصل می‌کنیم و انرژی ذخیره شده در آن U می‌شود. اگر در حالتی که به باتری وصل است فاصله بین دو صفحه را n برابر کنیم، انرژی آن U' می‌شود. ولی اگر همان خازن اولیه را از باتری جدا کرده و سپس فاصله بین دو صفحه را n برابر می‌کنیم، انرژی آن U'' می‌شود. نسبت $\frac{U''}{U'}$ چقدر است؟	۱

نمونه سوال امتحانی بیشتر در <- blog.limoonad.com فیلم‌های آموزش درسی در <- limoonad.com

۵ درستی یا نادرستی هر کدام از عبارت‌های زیر را تعیین کنید: ۱

الف) شیب نمودار I-V برای یک رسانا برابر عکس مقاومت است. (ص – غ)

ب) یکای نیروی محرکه مولد $\frac{J}{S}$ است که در SI به آن ولت گفته می‌شود. (ص – غ)

ج) مقاومت معادل تعدادی مقاومت که به صورت متوالی به یکدیگر متصل شده‌اند، از تک تک آنها بیشتر است. (ص- غ)

د) جمع جبری اختلاف پتاسیل‌ها در یک حلقه بسته مخالف صفر است. (ص – غ)

۶ اطلاعات مربوط به دو رسانای A و B با طول یکسان(در یک دمای معین) در جدول روبه‌رو داده شده است. ۱

الف) مقاومت دو رسانا را با یکدیگر مقایسه کنید.

رسانا	مقاومت ویژه $\rho(\Omega m)$	سطح مقطع $A(m^۲)$
A	۵×۱۰^{-۸}	۲×۱۰^{-۴}
B	۸×۱۰^{-۸}	۴×۱۰^{-۴}

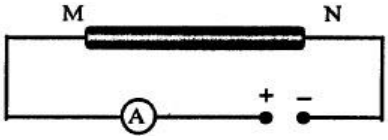

ب) اگر در مدار شکل روبه‌رو یک بار رسانای A و بار دیگر رسانای B را بین دو نقطه‌ی M و N قرار دهیم، با ذکر دلیل مشخص کنید مقدار جریانی که آمپرسنج نشان می‌دهد در کدام حالت بیشتر است؟

۷ در مدار شکل مقابل، شدت جریان الکتریکی در جهت نشان داده شده ۴A است. ۱/۵

الف) نیروی محرکه مولد چند ولت است؟

ب) توان خروجی مولد چند وات است؟

ج) انرژی الکتریکی مصرف شده در مقاومت ۱۲ اُهمی در مدت یک دقیقه چند ژول است؟

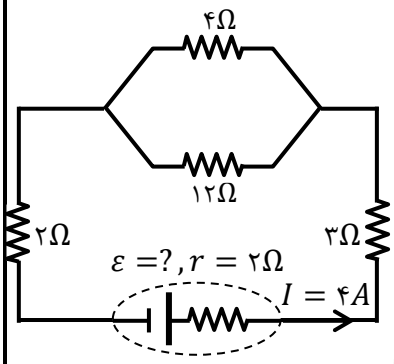

۸ در مدار روبه‌رو با افزایش مقاومت متغیر $R_۳$ تغییرات آمپرسنج‌های مدار چگونه است؟ ۱

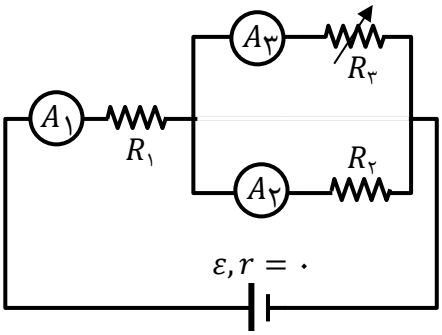

۹ جملات زیر را با عبارات مناسب کامل کنید: ۱

الف) قطب ..... عقربه‌ی مغناطیسی در هر نقطه،سوی میدان مغناطیسی را در آن نقطه نمایش می‌دهد.

ب) تراکم خط‌های میدان مغناطیسی در هر ناحیه از فضا نشانگر ..... میدان مغناطیسی در آن ناحیه است.

ج) با افزایش فاصله از یک سیم راست حامل جریان الکتریکی بزرگی میدان مغناطیسی ناشی از آن ..... می‌یابد.

د) سیم‌های حامل جریان‌های همسو همدیگر را ..... .

limoonad Education For All

۱۰	الف) سیملوله‌ای شامل ۲۵۰ دور حلقه است که مطابق شکل دور یک لوله‌ی پلاستیکی توخالی به طول ۰/۱۲m پیچیده شده است. اگر جریان گذرنده از سیملوله ۰/۲۸A و در جهت نشان داده شده باشد، بزرگی و جهت میدان مغناطیسی در درون سیملوله را تعیین کنید؟ 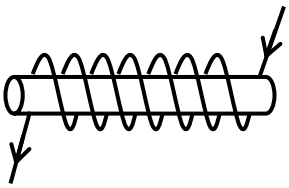 ب) برای اینکه میدان مغناطیسی در داخل سیملوله تقویت شود، دو راهکار پیشنهاد دهید.	۱/۵
۱۱	دانش آموزی یک آهنربای نعلی شکل را روی کفه‌ی یک ترازوی حساس قرار می‌دهد.سیم AB را مطابق شکل در میان دو قطب آهنربا قرار داده و به وسیله‌ی یک کلید به دو پایانه‌ی باتری وصل می‌کند. 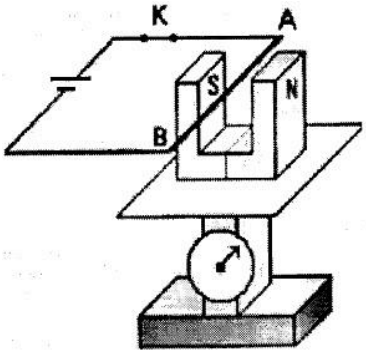 الف) جهت جریان الکتریکی از A به B است یا از B به A ؟ ب) پس از وصل کلید عددی که ترازو نشان میدهد کاهش می‌یابد یا افزایش؟ ج) آیا تغییر جهت جریان در عددی که ترازو نشان می‌دهد، موثر است؟ چرا؟	۱
۱۲	ذره‌ی باردار q با سرعت $3 \times 10^6 m/s$ مطابق شکل در میدان مغناطیسی یکنواختی به بزرگی T ۰/۰۰۱ در حرکت است.اگر بزرگی نیروی الکترومغناطیسی وارد بر آن $6 \times 10^{-12} N$ و جهت آن درونسو باشد: 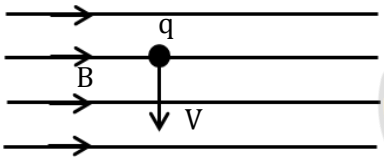 الف) نوع بار ذره چیست؟ ب) اندازه بار ذره را محاسبه کنید؟	۱
۱۳	ویژگی‌های خطوط میدان مغناطیسی را بیان کنید.	۱

limoonad Education For All

۱۴ هر عبارت از ستون A فقط با یک عبارت از ستون B مرتبط است. آنها را تعیین کنید: ۱

ستون A	ستون B
الف) از مشخصه‌های ساختاری القاگر است. ( )	۱) انرژی ذخیره شده در القاگر ۲) نیروی محرکه القایی
ب) با مجذور جریان عبوری از سیملوله نسبت مستقیم دارد. ( )	۳) سطح پیچه عمود بر میدان
ج) شار عبوری از پیچه در این حالت بیشترین است. ( )	۴) سطح پیچه موازی با خطوط میدان
د) جریان متناوب در یک پیچه در این حالت بیشینه است. ( )	۵) ضریب القاوری

۱۵ با طراحی آزمایشی جریان الکتریکی القایی را در یک سیملوله نشان دهید؟ ۱

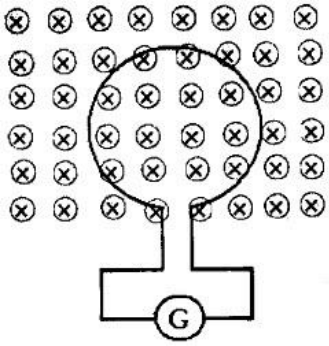

۱۶ حلقه‌ای مطابق شکل روبه‌رو عمود بر میدان مغناطیسی درون‌سو و یکنواخت B به بزرگی ۰/۴ تسلا قرار دارد. اندازه‌ی میدان مغناطیسی در مدت ۰/۱ ثانیه افزایش می‌یابد و به ۰/۶ تسلا می‌رسد. اگر مساحت حلقه ۰/۵ متر مربع باشد: ۱

الف) اندازه‌ی نیروی محرکه‌ی القایی متوسط در حلقه چند ولت است؟

ب) با توضیح کافی جهت جریان القایی را روی حلقه تعیین کنید؟

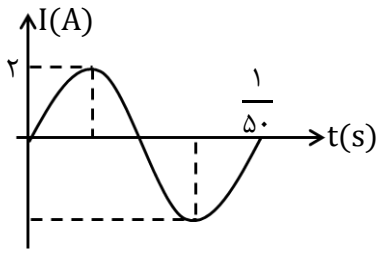

۱۷ با توجه به نمودار جریان- زمان در شکل روبه‌رو: ۱

الف) معادله‌ی شدت جریان را به دست آورید؟

ب) در چه لحظه‌ای شدت جریان برای اولین بار بیشینه می‌شود؟

۱۸ دو تفاوت برای نیروی وارد بر ذره باردار از طرف میدان الکتریکی و میدان مغناطیسی بیان کنید. ۱

جمع نمره ۲۰

در پناه الطاف خفته الهی پیروز و سربلند باشید
نمونه سوال امتحانی بیشتر در <- blog.limoonad.com تیم‌های آموزش درسی در <- limoonad.com