دبستان دخترانه غیردولتی مهروماه	بسمه تعالی اداره کل آموزش وپرورش خراسان شمالی اداره سنجش آموزش وپرورش مدیریت آموزش وپرورش شهرستان مانه و سملقان ارزشیابی پیشرفت تحصیلی نوبت دوم- اردیبهشت ۱۴۰۰	وقت آزمون: ۶۰ دقیقه	
نام ونام خانوادگی:		ساعت برگزاری:	
سوالات درس: ریاضی		تاریخ امتحان: ۱۴۰۰/۲/۲۹	
پایه: سوم یاس		تعدادسوال: ۱۷	تعداد صفحه: ۴صفحه

ما بر آنیم تا فرزندان شما فرزانگان دانش وادب شوند.

ردیف	شرح سوال	بارم
۱	الگوی زیر را ادامه دهید. ۳۰ ، ۳۴ ، ۲۹ ، ۳۳ ، ۲۸ ، ..... ، ..... ، ..... ،	
۲	جدول داده شده زمان را کامل کنید. زمان: ۱۵ ، ۲۳ ، ۲۰ بعدازظهر: ۵	
۳	جاهای خالی داده شده را پر کنید. ۲۷۷۰ گرم یعنی .....کیلو و ..... گرم . ۳۲۵ سانتی متر یعنی ..... متر و ..... سانتی متر. عدد ۵۳۲۱ یعنی .....یکی و ..... ده تایی و ..... صدتایی و ..... هزارتایی.	
۴	عددهای داده شده را به صورت گسترده بنویسید. ۵۴۲۷ = ۳۴۰۹ =	
۵	هرکدام از کسرهای داده شده را روی شکل نشان دهید و مقایسه کنید. $\frac{۱}{۲}$ ○ $\frac{۱}{۴}$	

limoonad Education For All

نمونه سوال امتحانی بیشتر در <- blog.limoonad.com فیلم‌های آموزش درسی در <- limoonad.com

۶ حاصل ضرب ها را با روش خواسته شده بدست آورید.

الف) با جمع کردن ۷*۶ =

.....

ب) به کمک محور ۳*۴=

.....

ج)به کمک رسم شکل ۶*۳=

۷ برای شکل داده شده دو ضرب و دو تقسیم بنویسید.

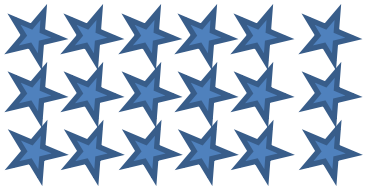

۸ مساحت قسمت رنگی شکل را حساب کنید.

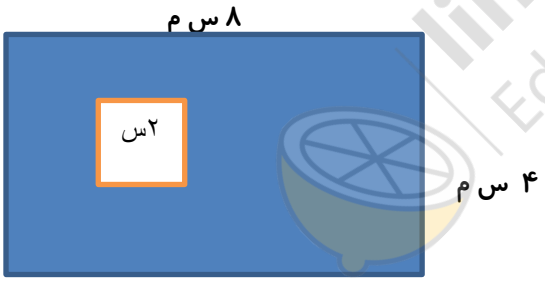

۹ حاصل عبارت های زیر را بدست آورید.

۸ *۱۰ * ۴۰ = ...

۳* ۳۰*۵۰ = ...

۱۰ جمع وتفریق های زیر را به صورت فرآیندی انجام بده.

۷۴۳۸
- ۳۵۶۲

۳۲۵۴
+۴۲۳۵

limoonad Education For All

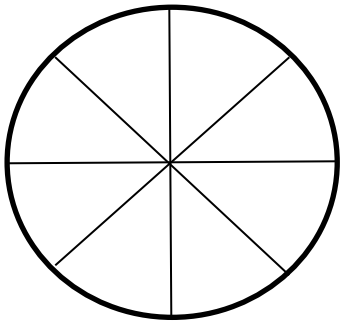

۱۱ در جدول زیر نوع درخت های یک پارک داده شده است . با توجه به اطلاعات داده شده ، نمودار دایره ای را کامل کنید.

نوع درخت	کاج	توت	بلوط	چنار
تعداد	۲۰۰	۱۰۰	۵۰	۵۰

۱۲ حاصل تقسیم های داده شده را به دست آورید. باقی مانده و خارج قسمت را نیز نشان دهید.

۶۳ |__ ۵۷ |__ ۴۲ |__

۱۳ ضرب روبه رو را به روش فرآیندی پاسخ دهید.

۴۲۳
* ۶

۱۴ باغبانی یک باغچه ی مستطیل شکل به طول ۹ متر و عرض ۷ متر را می خواهد نرده کشی کند. چند متر نرده لازم دارد؟

۱۵ پاسخ ضرب های زیررا با استفاده از شکل به دست آورید.

۴*۳۲۰ =

۳*۴۶ =

۲*۲۳۴ =

limoonad Education For All

۱۶

.....= ..... * ..... =(۳- ۹) *۷ ..... = ... * ..... =(۳-۱۰) * (۲+۵)

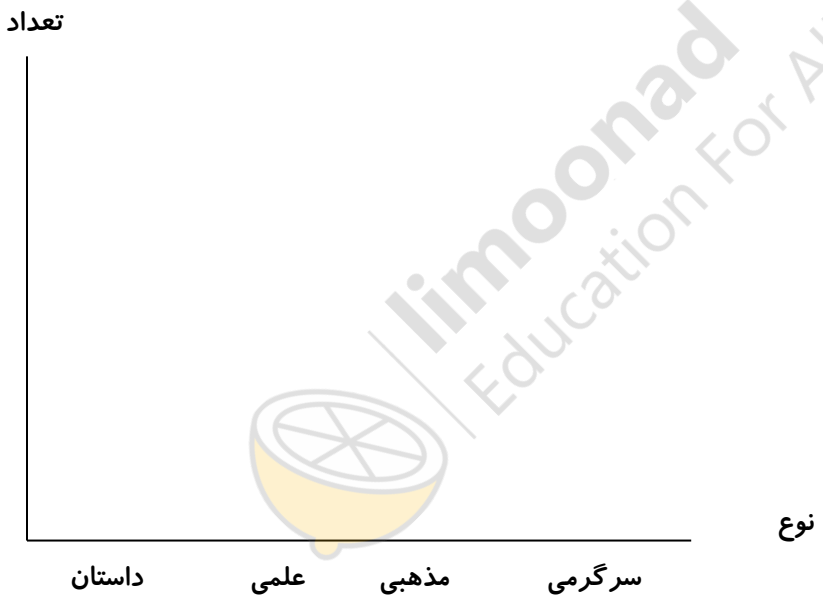

۱۷ تعدادکتاب های سارا در جدول زیر آمده است. با توجه به داده های جدول، نمودار ستونی مربوطه را تکمیل کنید.

نوع	داستان	علمی	مذهبی	سرگرمی
تعداد	۲۰	۲۰	۳۰	۱۰

limoonad Education For All

خسته نباشی ریاضی دان کوچک

ارزشیابی:

نظر معلم:.....

نمونه سوال امتحانی بیشتر در <- blog.limoonad.com فیلم‌های آموزش درسی در <- limoonad.com