نام و نام خانوادگی: ..... پایه و رشته : دهم ریاضی شماره داوطلب:	اداره کل آموزش وپرورش شهر تهران مدیریت منطقه ۲ دبیرستان دوره دوم پسرانه سرای دانش سعادت آباد امتحانات پایانی نوبت اول سال تحصیلی ۹۶- ۱۳۹۵	نام درس: فیزیک تاریخ امتحان : ۱۳۹۵/۱۰/۱۸ ساعت امتحان: ۸:۰۰ مدت امتحان: ۱۰۰ دقیقه

نمره به عدد: نمره به حروف:	نمره تجدید نظر به عدد: نمره به حروف:		محل مهر و امضاء مدیر
نام دبیر: یاری تاریخ و امضاء:	نام دبیر: یاری تاریخ و امضاء:		

ردیف	سوالات	بارم
۱	درمورد سیستم های اندازه گیری پاسخ دهید: الف) ضمن توضیح سیستم اندازه گیری M.K.S واحد کمیت های نیرو و فشار را بر حسب کمیت‌های اصلی بیان کنید. ب) منظور از سیستم C.G.S چیست؟ واحد کمیت‌های سرعت و چگالی در این سیستم را بیان کنید.	۱,۵
۲	با استفاده از عبارات مناسب داده شده، گزاره های زیر را کامل کنید: الف) توان یک کمیت ..... (نرده‌ای – برداری – اصلی) می باشد که به کمیت های کار و زمان وابسته است. ب) کار نیروی اصطکاک یا مقاومت مسیر همواره ..... (مثبت – منفی – صفر) است. پ) شدت جریان الکتریکی یک کمیت ..... (اصلی – فرعی – برداری) است که واحد آن در SI آمپر می‌باشد. ت) فاصله‌ی بین مولکولی در مایعات نسبت به جامدات ..... (کمتر – بیشتر – برابر) می باشد.	۱,۵
۳	هر یک از تبدیل‌های واحد یا ضرایب زیر را به روش زنجیره ای صورت دهید: (الف) $0.04\mu m = \cdots nm$ (ب) $72\frac{km}{h} = \cdots \frac{m}{s}$ (پ) $5 \times 10^{-4} mm^2 = \cdots \mu m^2$ (ت) $400\frac{Kg}{m^3} = \cdots \frac{g}{Lit}$	۲
۴	در شکل داده شده زیر به هر قسمت پاسخ دهید: 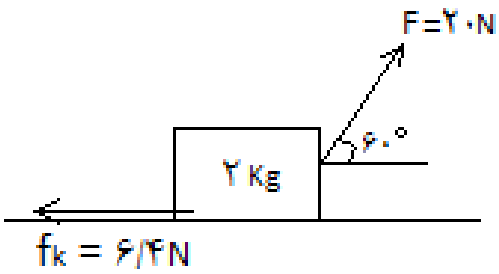 $= 1$ $0 = 0$ الف) ابتدا نیروهای وارد بر جسم را رسم و کار هر یک از این نیروها را به ازای 10m جابجایی به دست آورید. ب) کار نیروی برآیند برابر چند ژول است؟ پ) با فرض اینکه جسم حرکت خود را از حالت سکون آغاز نماید، سرعت جسم پس از این جابجایی چند متر بر ثانیه خواهد بود؟	۲,۵

نمونه سوال امتحانی بیشتر در <- blog.limoonad.com فیلم‌های آموزش درسی در <- limoonad.com

۵	پاسخ دهید: الف) انرژی مکانیکی را تعریف کنید. این انرژی در چه صورت پایسته خواهد بود؟ ب) اگر از بالای یک ساختمان به ارتفاع ۲۰متر جسمی رها شود، این جسم با چه سرعتی به سطح زمین برخورد می کند؟ (مقاومت هوا ناچیز است).	۲
۶	ابتدا دقت اندازه گیری را تعریف و سپس این کمیت را برای یک ترازوی رقمی که جرم جسم را Kg ۴/۰۰۰۵ نشان می‌دهد، بر حسب گرم بیابید. در این مورد خطای اندازه گیری را تعیین کنید.	۱
۷	توسط یک ظرف شیشه‌ای مدرج و یک ترازوی رقمی آزمایش ساده ای را بیان کنید که بتوان چگالی یک سنگ را با شکل هندسی نامعین را بدست آورد.	۱
۸	در شکل زیر اگر ٪۲۰ انرژی اولیه صرف غلبه بر مقاومت مسیر شده و جسم از نقطه A رها شود، بیشترین انرژی ذخیره شده در فنر برابر چند ژول خواهد بود؟ (مبداء پتانسیل گرانشی را سطح زمین در نظر گیرید). 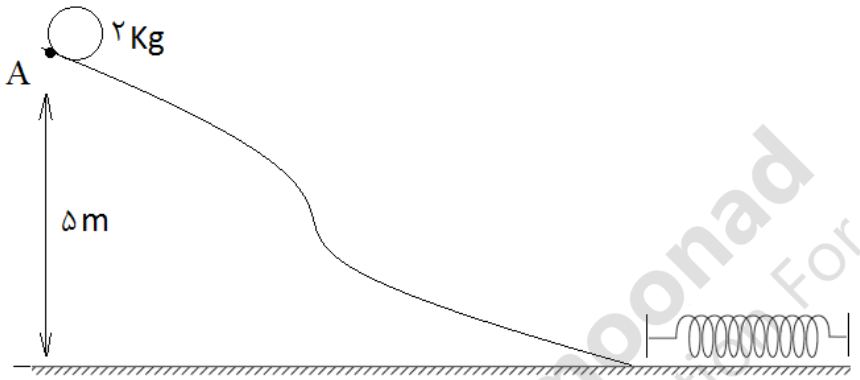 	۲
۹	توسط یک آزمایش ساده نشان دهید که آیا قطره‌های آب و همچنین قطره های جیوه می‌توانند در سطح شیشه پخش شوند یا خیر؟ نتیجه آزمایش را به دقت بررسی نمائید.	۱
۱۰	ویژگی‌های کلی جامدات، تقسیم بندی آن‌ها و چگونگی دستیابی به آن‌ها را مختصراً شرح دهید.	۱
۱۱	به سوالات زیر پاسخ کوتاه دهید: الف) علت پیدایش کشش سطحی در مایعات چیست؟ ب) اهمیت مطالعه فیزیک نانو را مختصراً شرح دهید؟	۱,۵
۱۲	یک مکعب مستطیل فلزی توپر به ابعاد $20cm \times 50cm \times 40cm$ و چگالی $4\,{}^{g}/_{cm^3}$ در اختیار داریم: الف) جرم این مکعب مستطیل چند کیلوگرم است؟ ب) اگر این مکعب مستطیل را از وجوه مختلف بر سطح یک میز قرار دهیم، اختلاف فشار بین بیشترین و کمترین مقدار برابر چند پاسکال خواهد شد؟	۱/۵
۱۳	یک لوله آزمایش حاوی ۵ سانتی متر فلز مایع جیوه می باشد: $g \approx 10\,{}^{m}/_{s^2}$ $\rho_{HG} = 13.6\,{}^{g}/_{cm^3}$ الف) فشار ناشی از این مایع به کف لوله آزمایش چند ClnHg است؟ ب) فشار ناشی از این مایع به کف ظرف را بر حسب پاسکال بیابید؟ پ) اگر مساحت کف لوله $2cm^2$ باشد، چه نیرویی از طرف جیوه به کف ظرف وارد می شود.	۱,۵

نمونه سوال امتحانی بیشتر در <- blog.limoonad.com فیلم‌های آموزش درسی در <- limoonad.com

نام و نام خانوادگی: ..... پایه و رشته : دهم ریاضی شماره داوطلب:	اداره کل آموزش وپرورش شهر تهران مدیریت منطقه ۲ دبیرستان دوره دوم پسرانه سرای دانش سعادت آباد پاسخ نامه امتحانات پایانی نوبت اول سال تحصیلی ۹۶- ۱۳۹۵	نام درس: جغرافیا تاریخ امتحان : ۱۳۹۵/۱۰/۱۸ ساعت امتحان: ۸:۰۰ مدت امتحان:۱۰۰ دقیقه

نمره به عدد: نمره به حروف:	نمره تجدید نظر به عدد: نمره به حروف:		محل مهر و امضاء مدیر
نام دبیر: امیرعباس یاری تاریخ و امضاء:	نام دبیر: امیرعباس یاری تاریخ و امضاء:		

ردیف	پاسخ
۱	الف) سیستمی که در آن طول بر حسب متر، جرم بر حسب کیلوگرم و زمان برحسب ثانیه می باشد. واحد فشار ← $Pa = \frac{N}{m^2} = \frac{Kg\frac{m}{s^2}}{m^2} = \frac{Kg}{m.s^2}$ واحد نیرو ← $N = {Kgm}/{s^2}$ ب) سیستمی که در آن طول بر حسب سانتی متر، جرم بر حسب گرم و زمان بر حسب ثانیه می باشد. واحد چگالی ← $\frac{g}{cm^3}$ واحد سرعت ← $\frac{cm}{s}$ ۲- الف) نرده ای ب)منفی پ)اصلی ت)برابر
۲	الف) نرده ای ب)منفی پ)اصلی ت)برابر
۳	$x = \frac{4 \times 10^{-2} \times 10^{-6}m}{10^{-9}m} = 40$ $x = 72\frac{Km}{h} \times \frac{s}{m} = 72 \times \frac{10^3m}{3600s} \times \frac{s}{m} = 20$ $x = \frac{5 \times 10^{-4} \times (10^{-3}m)^2}{(10^{-6}m)^2} = 500$ $x = 400\frac{Kg}{m^3} \times \frac{Lit}{g} = 400 \times \frac{10^3g}{10^3Lit} \times \frac{Lit}{g} = 400$
۴	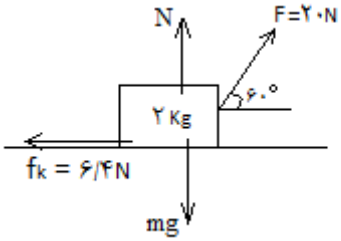 $w_n = w_{mg} = 0$ $20 \times 10 \times \frac{1}{2} = 100j$ $= 6.4 \times 10 \times -1 = -64j$ $w_t = w_F + w_{f_k} + w_{mg} + w_N = 36j$

limoonad Education For All

نمونه سوال امتحانی بیشتر در <- blog.limoonad.com فیلم‌های آموزش درسی در <- limoonad.com

$w_t = \Delta k = k - \cancelto{0}{k_0} \Rightarrow 36 = \frac{1}{2}(2) \times v^2 \Rightarrow v = 6\,{}^{m}/_{s}$	
الف) به مجموع انرژی جنبشی و پتانسیل یک جسم انرژی مکانیکی گفته می شود – در صورت عدم وجود مقاومت ب) $E_1 = E_2 \Rightarrow k_1 + v_1 = k_2 + v_2 \Rightarrow mgh = \frac{1}{2}mv^2 \Rightarrow v = \sqrt{2gh} = 20\,{}^{m}/_{s}$	۵
کوچکترین واحد اندازه گیری توسط دستگاه اندازه گیری، دقت اندازه گیری نام دارد. $4.0005kg = 4.0005 \times 10^3 g = 4000.5g \Rightarrow 10^{-1}g$ دقت اندازه گیری $\pm 0.1g$ خطای اندازه گیری	۶
ابتدا جسم را به صورت دقیق توزین نموده و سپس ظرف شیشه ای را تا حجم معین از آب پر کرده و جسم را درون آن قرار می دهیم. افزایش حجم آب کاملاً برابر با حجم سنگ می باشد. بنابراین می توان از تقسیم جرم بر حجم سنگ، چگالی آن را به دست آورد.	۷
$\frac{80}{100}E_1 = E_2 \Rightarrow \frac{8}{10}mgh = U_e \Rightarrow \frac{8}{10} \times 2 \times 10 \times 5 = 80j$	۸
آب سطح جیوه را تر می کند زیرا دگر چسبی بین مولکول های آب و شیشه از هم چسبی بین مولکول های آب بیشتر است. ولی جیوه نمی تواند سطح شیشه را تر کند زیرا هم چسبی بین مولکول های جیوه بسیار قویتر از دگرچسبی بین مولکول های جیوه و شیشه است. (رسم شکل).	۹
مولکول های جامد دارای جاذبه نسبتاً قوی می باشد. فاصله‌ی بین آن ها در حد آنگستروم بوده و این مولکول ها در جای خود نوسان می کنند. جامدات به طور کلی به دو دسته منظم (بلورین) و بی شکل (آمورف) تقسیم می شوند. جامدات منظم از سرد شدن تدریجی مایع و جامدات بی شکل از سرد شدن سریع یک مایع به دست می آیند.	۱۰
الف) وجود جاذبه بین مولکولی در سطح یک مایع یا همان نیروی هم چسبی در سطح مایع ب) مواد در مقیاس نانو دارای ویژگی های فیزیکی متفاوتی می باشند. مثلاً اگر نقطه ذوب، نقطه جوش، رنگ و یا حتی استحکام آن ها در این مقیاس متفاوت است.	۱۱
الف) $m = \rho v = 4 \times 10^3 \times 2 \times 10^{-1} \times 5 \times 10^{-1} \times 4 \times 10^{-1} = 160Kg$ ب) $P_{max} = \frac{mg}{A_{min}} = \frac{1600}{2\times10^{-1}\times4\times10^{-1}} = 2 \times 10^4 Pa$	۱۲

نمونه سوال امتحانی بیشتر در <- blog.limoonad.com فیلم‌های آموزش درسی در <- limoonad.com

$P_{min} = \frac{mg}{A_{max}} = \frac{1600}{5\times10^{-1}\times4\times10^{-1}} = 8\times10^{3}Pa$	
الف) $P = 5CmHg$ ب) $P = \rho gh = 13600\times10\times5\times10^{-2} = 6800Pa$ ج) $P = \frac{F}{A} \Longrightarrow 6800 = \frac{F}{2\times10^{-4}} \Longrightarrow F = 1.36N$	۱۳

limoonad Education For All